Nombre: _____ Fecha: _____

...Sumar en Cadena...

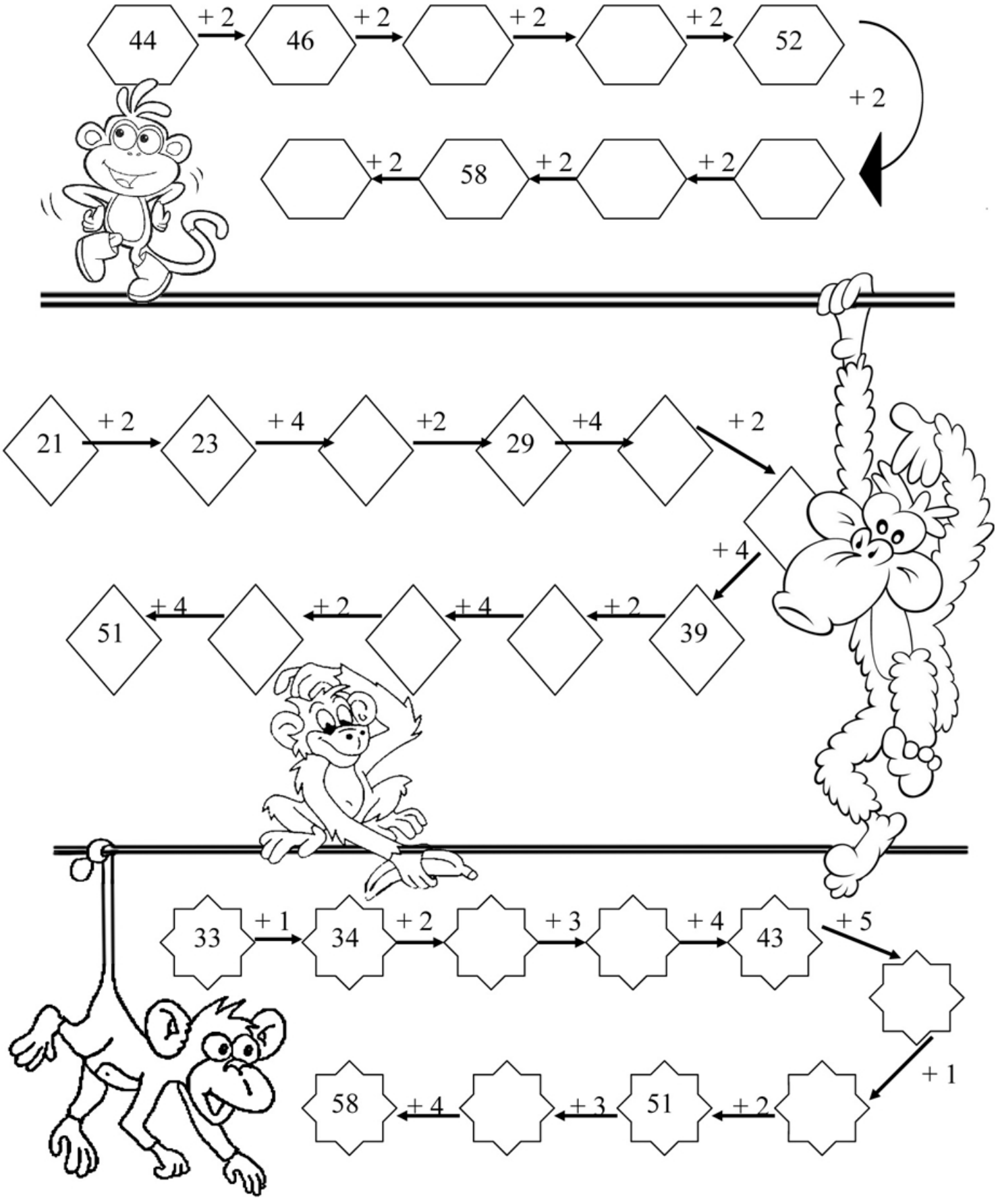

☺ Completa estas cadenas, sumando lo que indica cada flecha.

BY NC SA

Dora Negrini en www.actiludis.com