LAS MONEDAS DE CÉNTIMO.

1.-Pinta según corresponda las siguientes monedas.

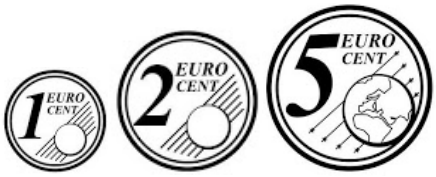 naranja	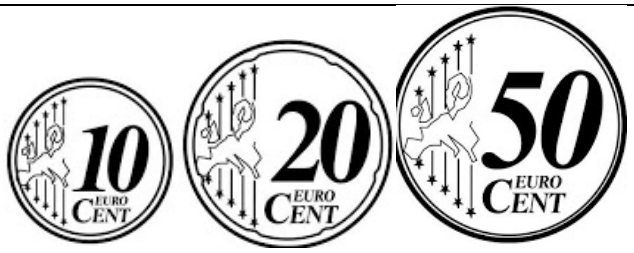 amarillo

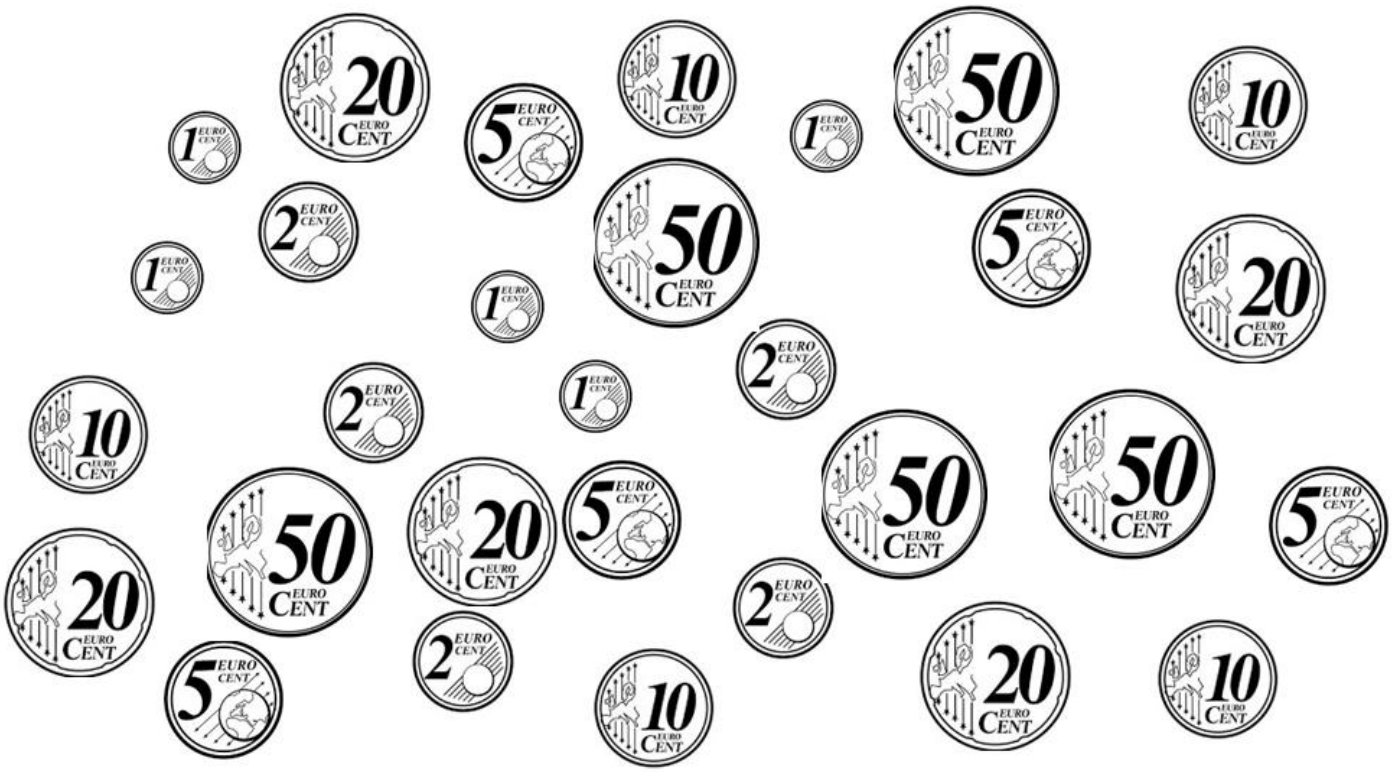

2.- ¿Cuánto dinero ha ahorrado cada personaje?

		Total
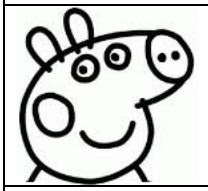	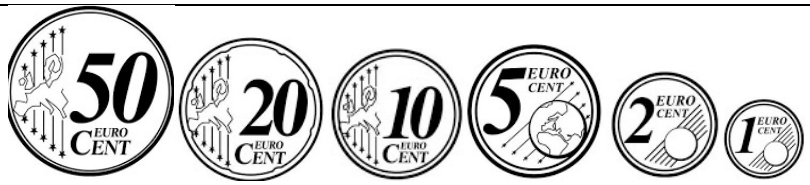	_____ cent
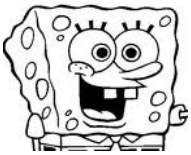	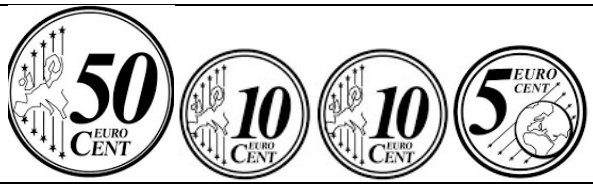	_____ cent

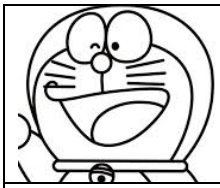	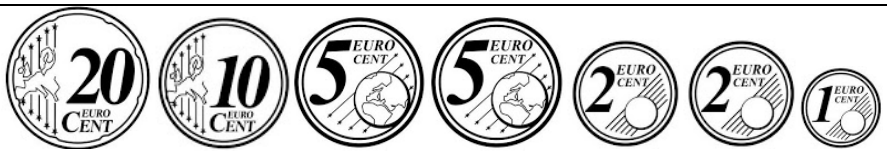	_____ cent
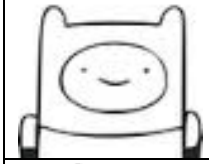	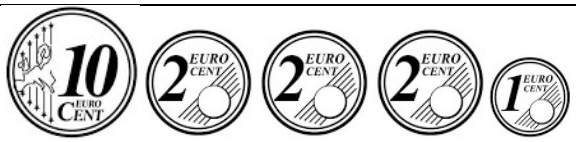	_____ cent
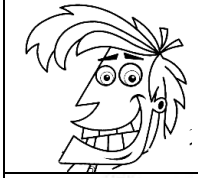	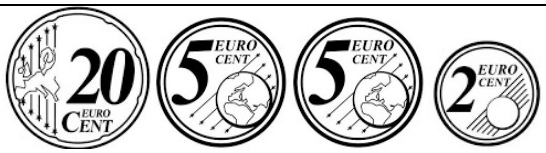	_____ cent
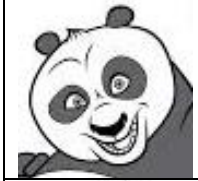	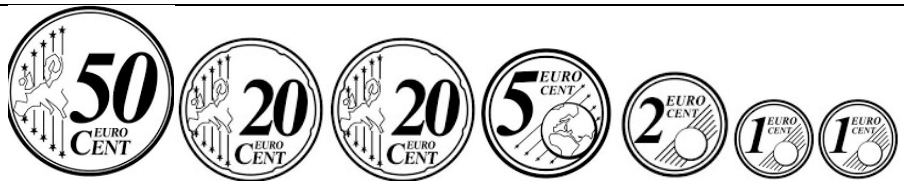	_____ cent
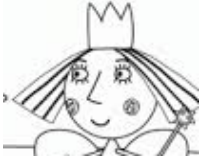	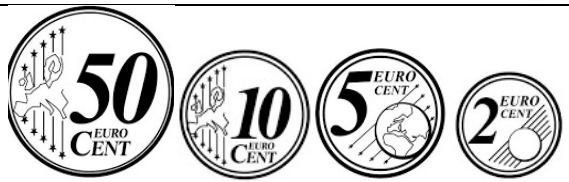	_____ cent
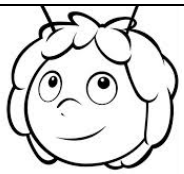	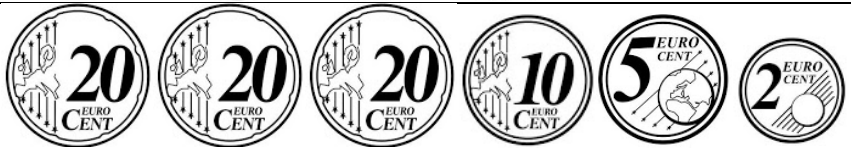	_____ cent
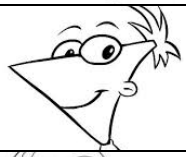	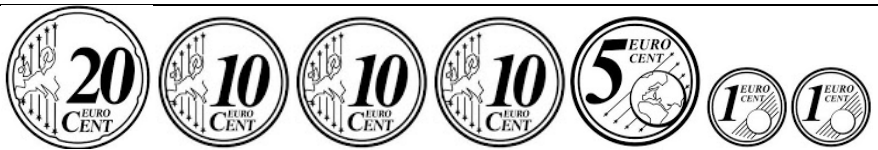	_____ cent
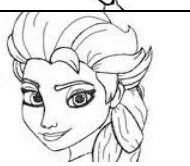		_____ cent
	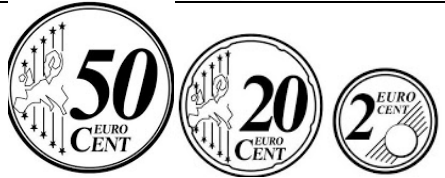	_____ cent
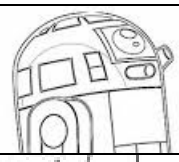	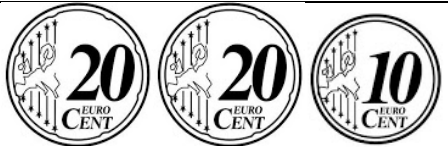	_____ cent
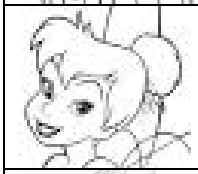	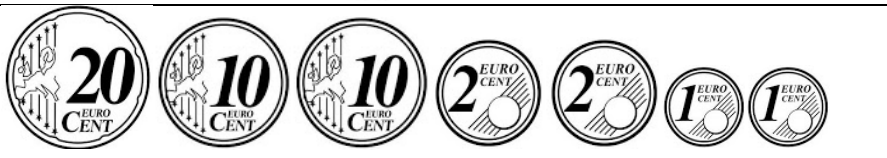	_____ cent
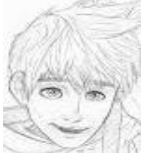	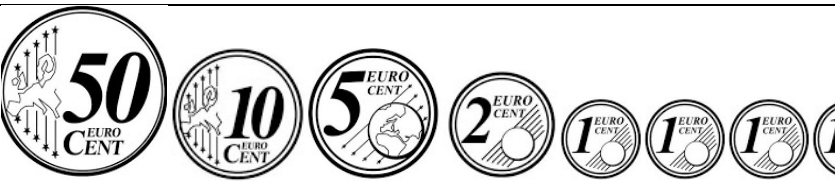	_____ cent

3.- Tacha las monedas que usarías para comprar y escribe cuánto te sobraría.

	Necesito	Tengo	Sobra
1	21 cent	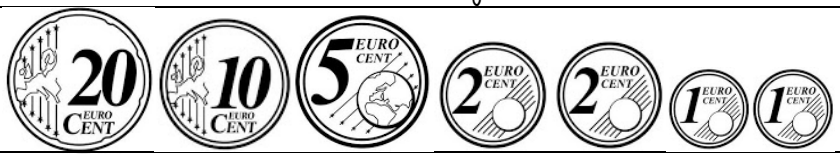	_____ cent
2	63 cent	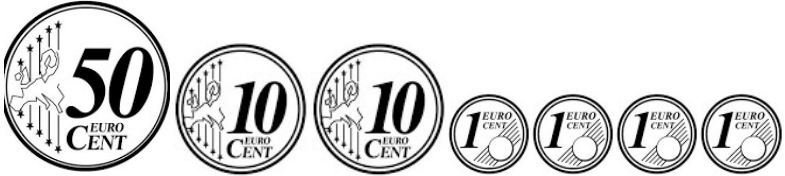	_____ cent
3	25 cent	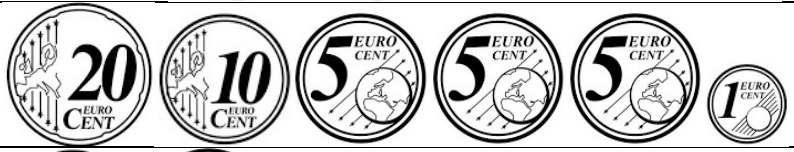	_____ cent
4	12 cent	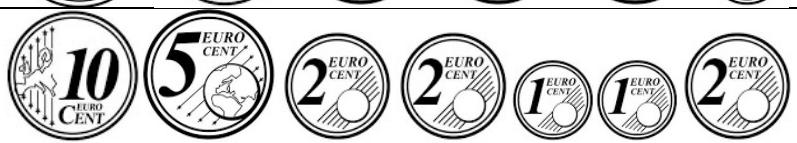	_____ cent
5	32 cent	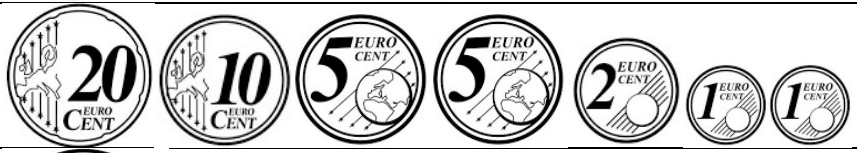	_____ cent
6	51 cent	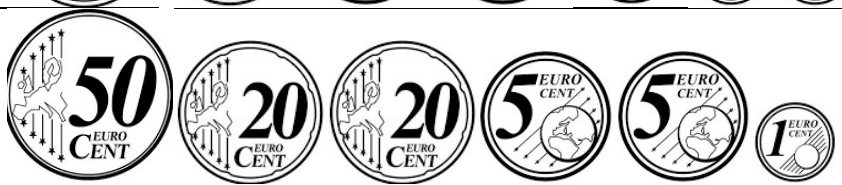	_____ cent
7	65 cent	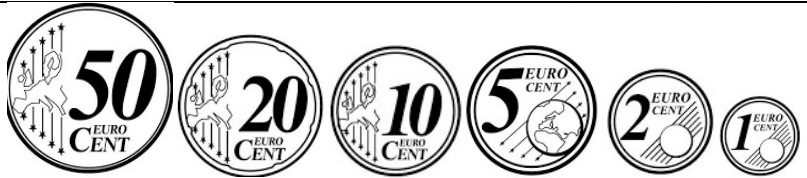	_____ cent
8	24 cent	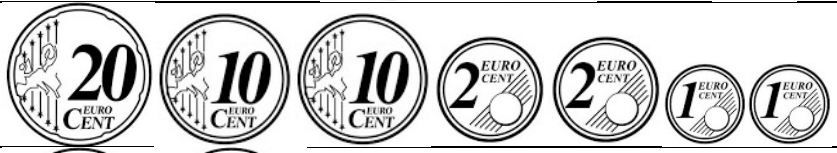	_____ cent
9	47 cent	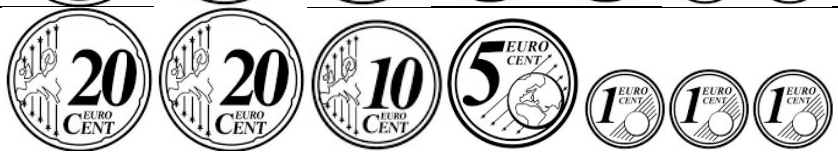	_____ cent
10	72 cent	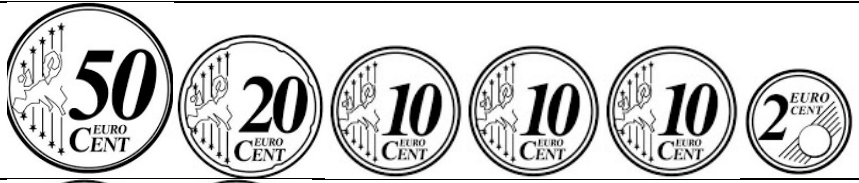	_____ cent
11	22 cent	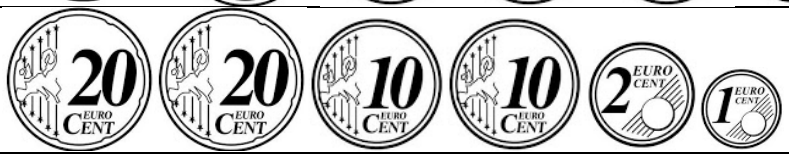	_____ cent

4.- Pinta las monedas que necesitas para pagar las siguientes cantidades.

1	7 cent	
2	13 cent	
3	21 cent	
4	33 cent	
5	42 cent	
6	55 cent	
7	64 cent	
8	73 cent	
9	82 cent	
10	99 cent	
11	76 cent	
12	92 cent	
13	18 cent	
14	39 cent	