Identifico Angulos

Nombre:

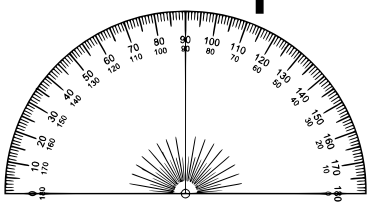

Con ayuda de tu transportador mide los ángulos de las rectas, escribe dentro de la figura el resultado y sobre la línea a qué ángulo corresponde, luego con la medida colorea el dibujo como se indica.

Tipos de ángulos

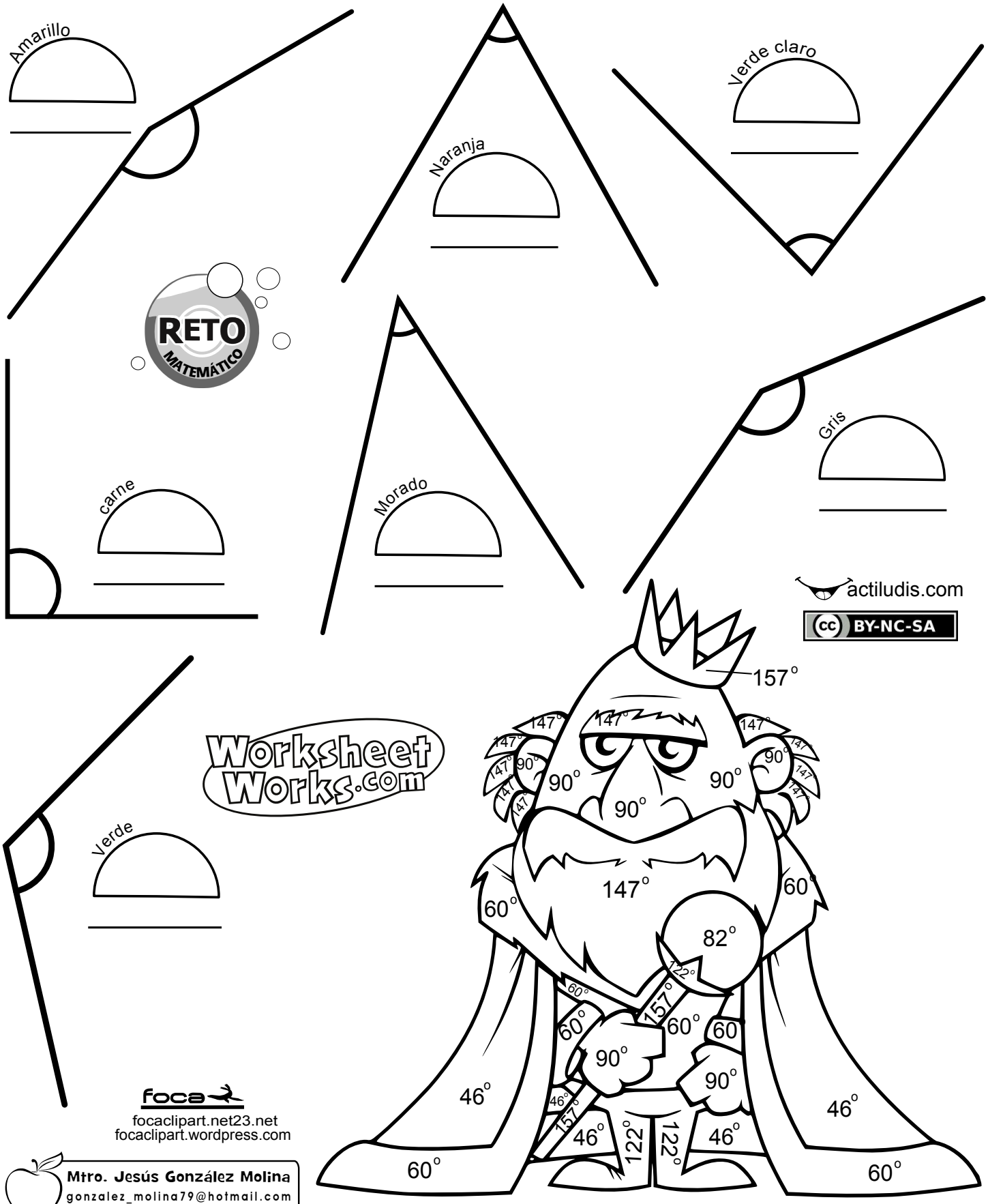

Rectos: miden 90
Agudos: miden menos de 90
Obtusos: más de 90, pero menos de 180

RETO MATEMÁTICO
actiludis.com
BY-NC-SA
WorksheetWorks.com
foca
focaclipart.net23.net
focaclipart.wordpress.com

Mtro. Jesús González Molina
gonzalez_molina79@hotmail.com