Colegio San Antonio Marianistas
Acreditado Internacionalmente en la Calidad Educativa
TODOS COMPROMETIDOS A FORMAR EN LA FE
ROSTRO MARIANO DE LA IGLESIA
ÁREA DE MATEMÁTICA

EVOLUCIÓN DE LOS HOMINIDOS
(ECUACIONES Y PERÍMETROS)

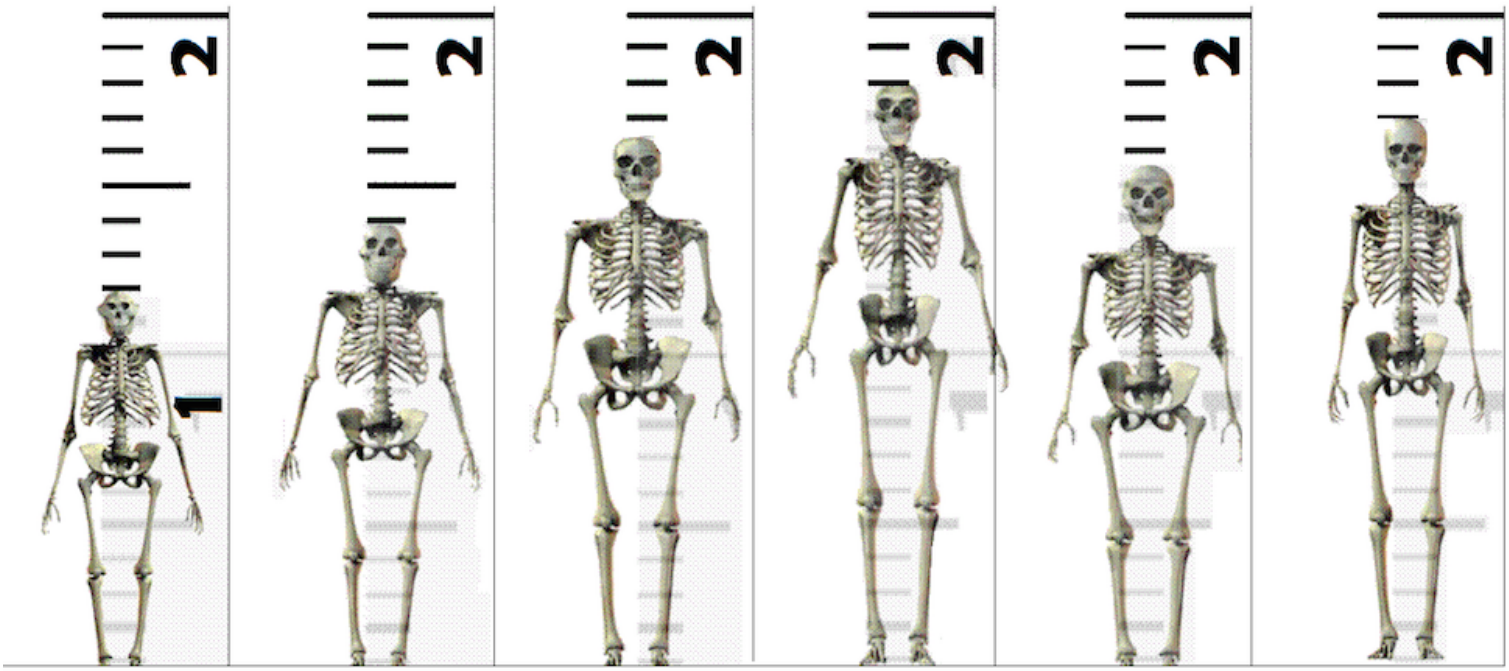

19 cm.	168 cm.	44 cm.	52 cm.	18 cm.	48 cm.

Halla el perímetro de cada figura si las dimensiones de las figuras están expresadas en centímetros.

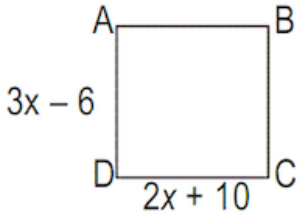

ABCD es un cuadrado.

HOMO HABILIS

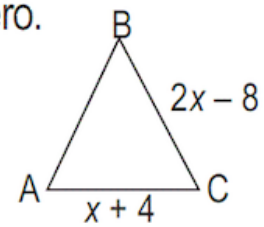

ABC es un triángulo equilátero.

HOMO SAPIENS

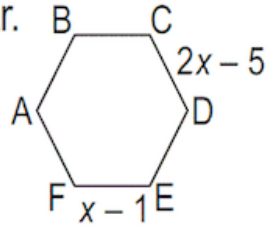

ABCDEF es un hexágono regular.

HOMO NEANDERTHALENSIS

REYNALDO CARTOLIN R.

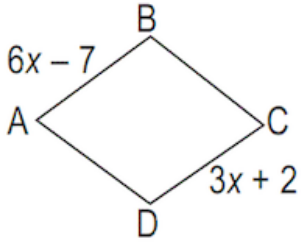

ABCD es un rombo.

HOMO ERECTUS

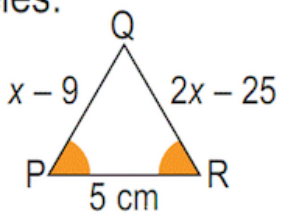

PQR es un triángulo isósceles.

AUSTRALOPITHECUS

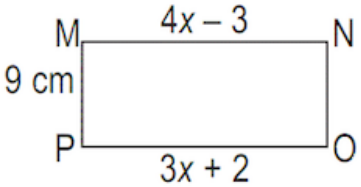

MNOP es un rectángulo.

HOMO HEIDELBERGENSIS