Nombre

Fecha

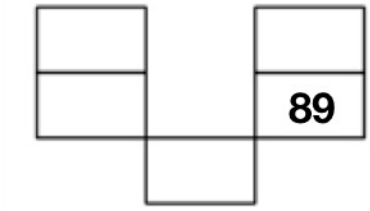

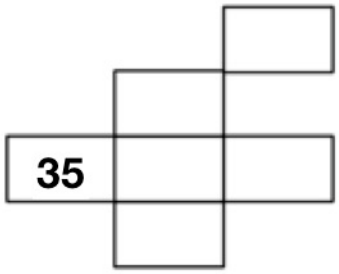

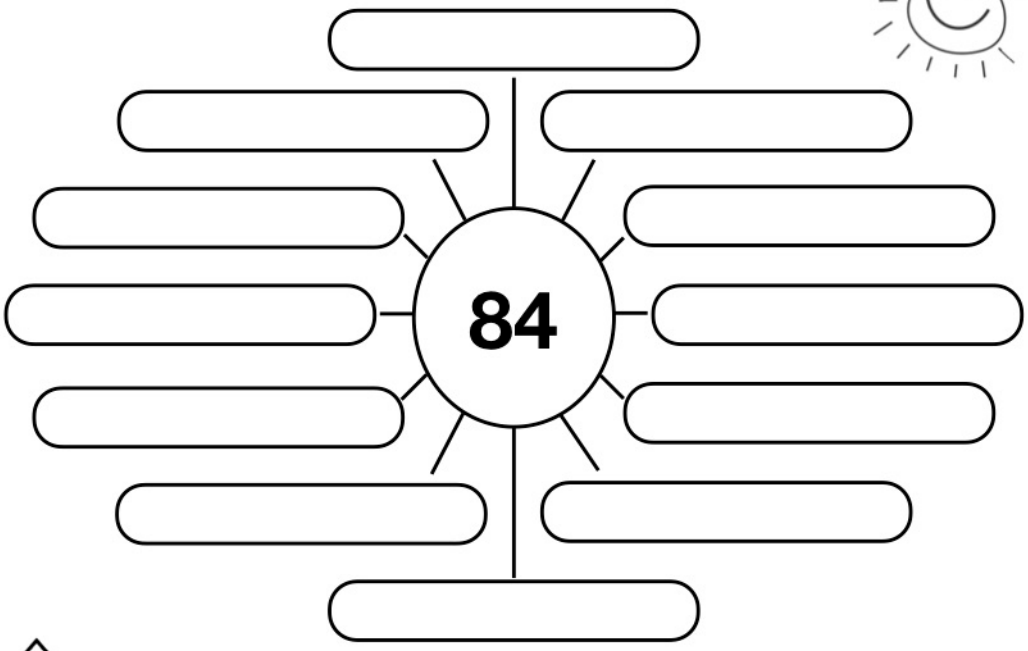

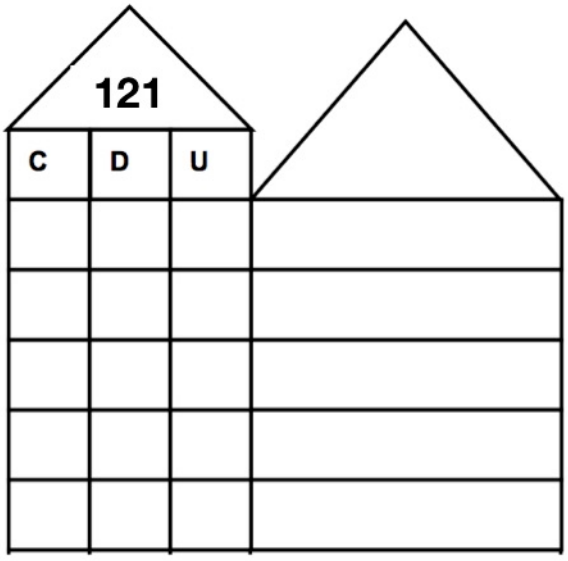

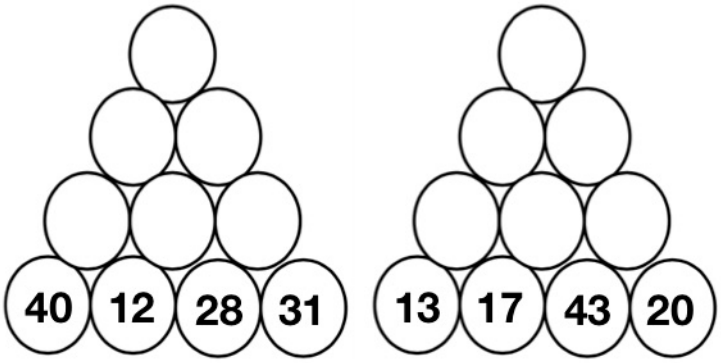

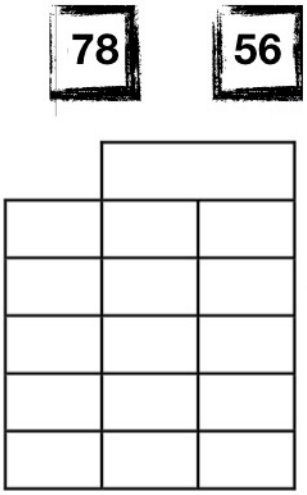

En una granja hay 78 ovejas y, en la otra, 56 conejos. Si llevamos los conejos a la granja de ovejas, ¿cuántos animales habrá en ésta?

Sabemos

Queremos saber

Ahora sabemos que

Carlos G. Raboso

CC BY NC SA