Nombre:

1º PRIMARIA

MARZO 2024

LUNES	MARTES	MIÉRCOLES	JUEVES	VIÉRNES	SÁBADO	DOMINGO

1 ¿Qué números son...?
8 D y 20 U
8 D y 23 U

2 Escribe en letra el número anterior y el posterior
37

3 Día Mundial de la naturaleza
Cuenta de 3 en del 1 al 22

4

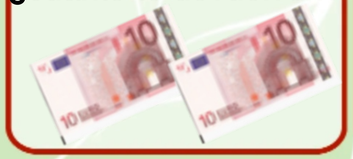

Si pagas 14 euros ¿cuánto te devuelven?

5 Indica > < =
19 ◯ 91
8U ◯ 8D
30 ◯ 3D

6 Del 11 al 20 ¿Qué números no están entre:
13 y 18

7 A qué número llegamos desde el...
15
| | ⊖ | | | ⊖

8

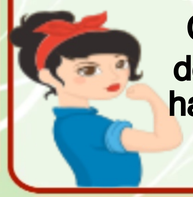

Día Internacional de la mujer
Cuenta de 2 en 2 hasta el 0

24

9 56

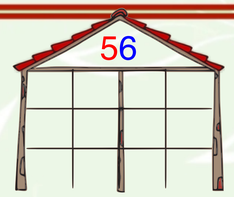

Descompón de 4 formas distintas.

10 Inventa un problema de sumar para estos números
9 y 8

11 Día victimas del terrorismo
Escribe los números pares entre estos dos
12 27

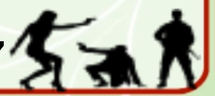

12

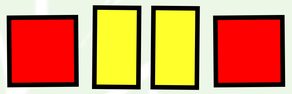

Continúa la serie con 6 elementos más

13 ¿Cuàntas decenas hay aqui?
50 + 10 + 30

14

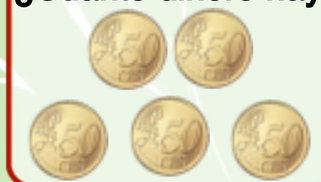

¿Cuánto dinero hay?

15

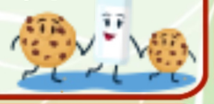

Día Derechos del consumidor
Escribe la decena anterior y posterior
21

16 Escribe un número cuya cifra de las decenas sea menor y las unidades mayor.
55

17 Inventa un problema de restar con estos números.
3 y 7

18

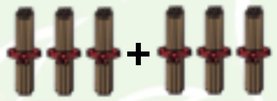

¿Cuántas decenas hay?
¿Qué número es?

19

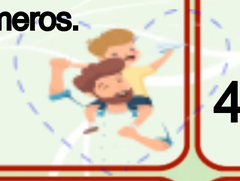

Día del Padre
Escribe el ordinal de estos números.
3º 9º
7º

20 Cálcula la decena más
43 - 28 = ___

21

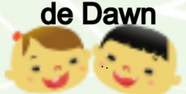

Día del Síndrome de Dawn

Escribe el doble de estos números
5 9

22

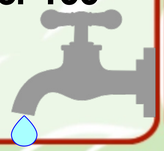

Día Mundial del Agua
Escribe el amigo del 100
60

23 Completa el patròn
8 + 14 = 22
8 + 24 = ___
8 + 34 = ___
8 + 44 = ___

24 A qué número llegamos si partimos del...
14
⊖ — ◯ — ||||

25

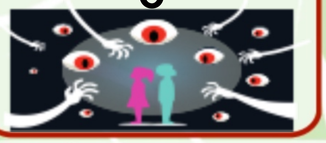

Día contra la trata de seres humanos
¿Cuál es su mitad?
6

26

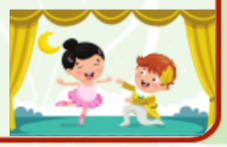

Día del teatro
Añade 2 D y 5 U
23

27 ¿Qué número falta?
___ + 8 = 12

28

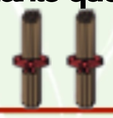

Si tienes estas decenas y quitas 4 unidades. ¿Cuánto quedará?

29 Escribe un problema de sumar en el que sea la solución.
7,50 €

30

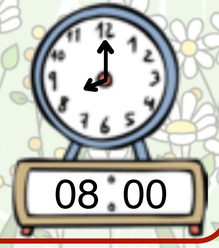

¿Qué hora es?

31

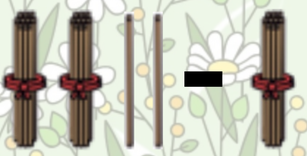

¿Qué números es?

actiludis.com
www.PenyagolosaeduCa.com
Para calendario matemático con Scratch.
Me gusta actiludis
Para novedades originales y gratuitas.
Este material puede compartirlo en redes sociales, blog y web enlazando al sitio original en actiludis.com
Queda prohibido descargar para compartir desde un blog, web o sitio en la red, externo al original.
Imágenes: FREEPIK